問題 四

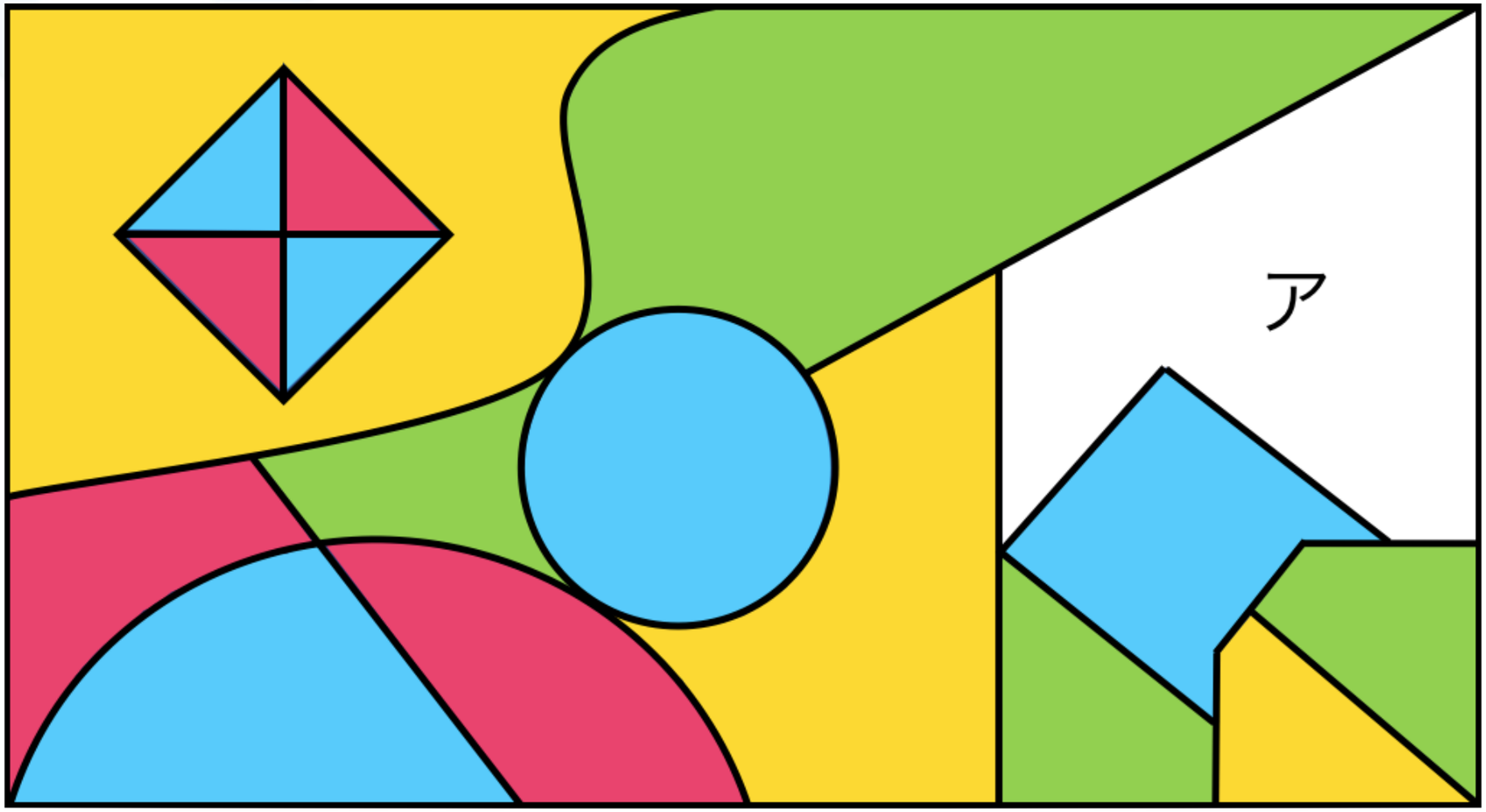

色問題に挑戦！①

線で囲まれた場所を赤、青、黄、緑の四色で塗ります。同じ色が隣合わないように塗るには、「ア」に何色を塗ればいいでしょうか？

問題 四

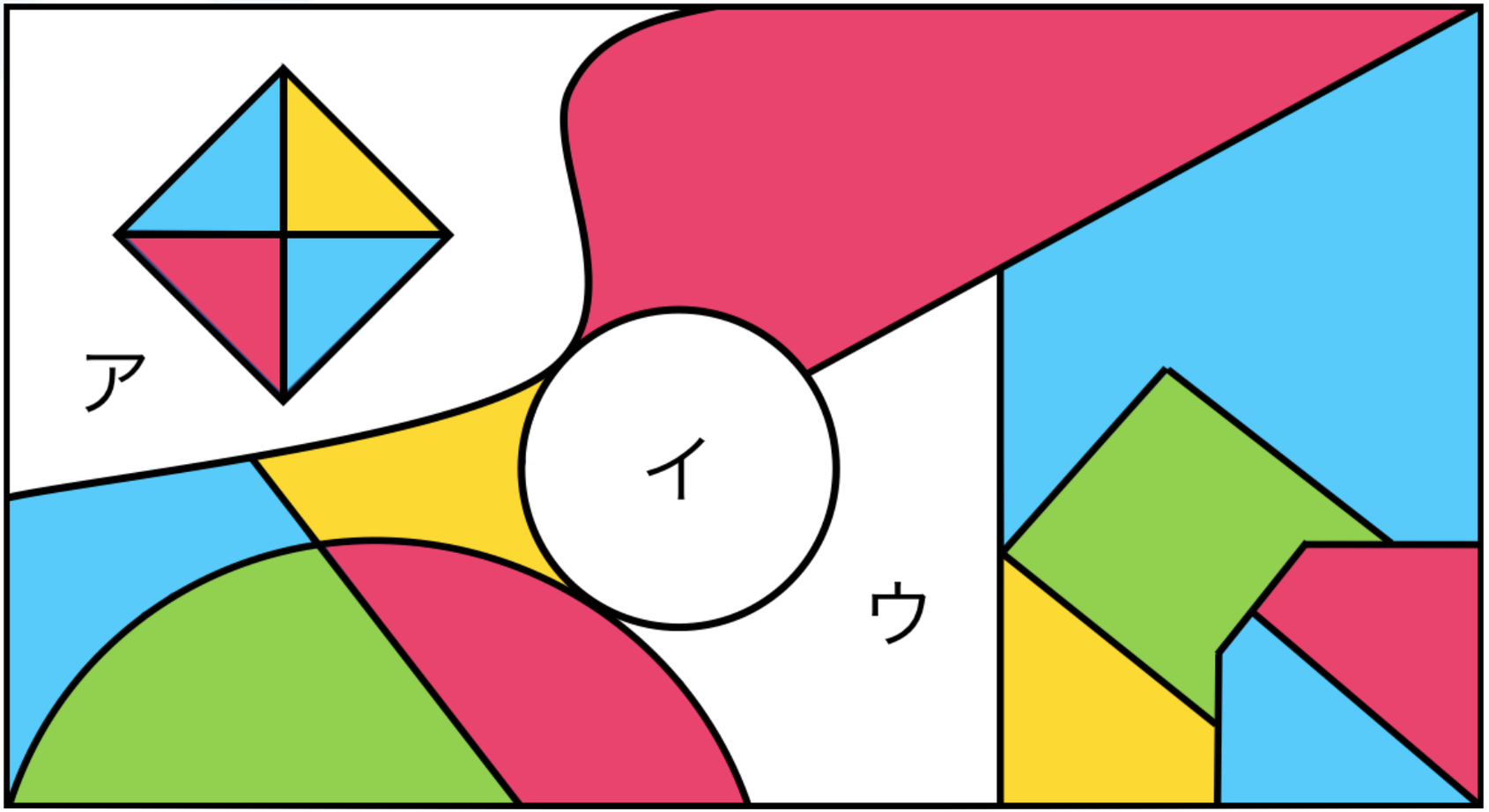

色問題に挑戦！②

線で囲まれた場所を赤、青、黄、緑の四色で塗ります。同じ色が隣合わないように塗るには、「ア、イ、ウ」に何色を塗ればいいでしょうか？

問題 四

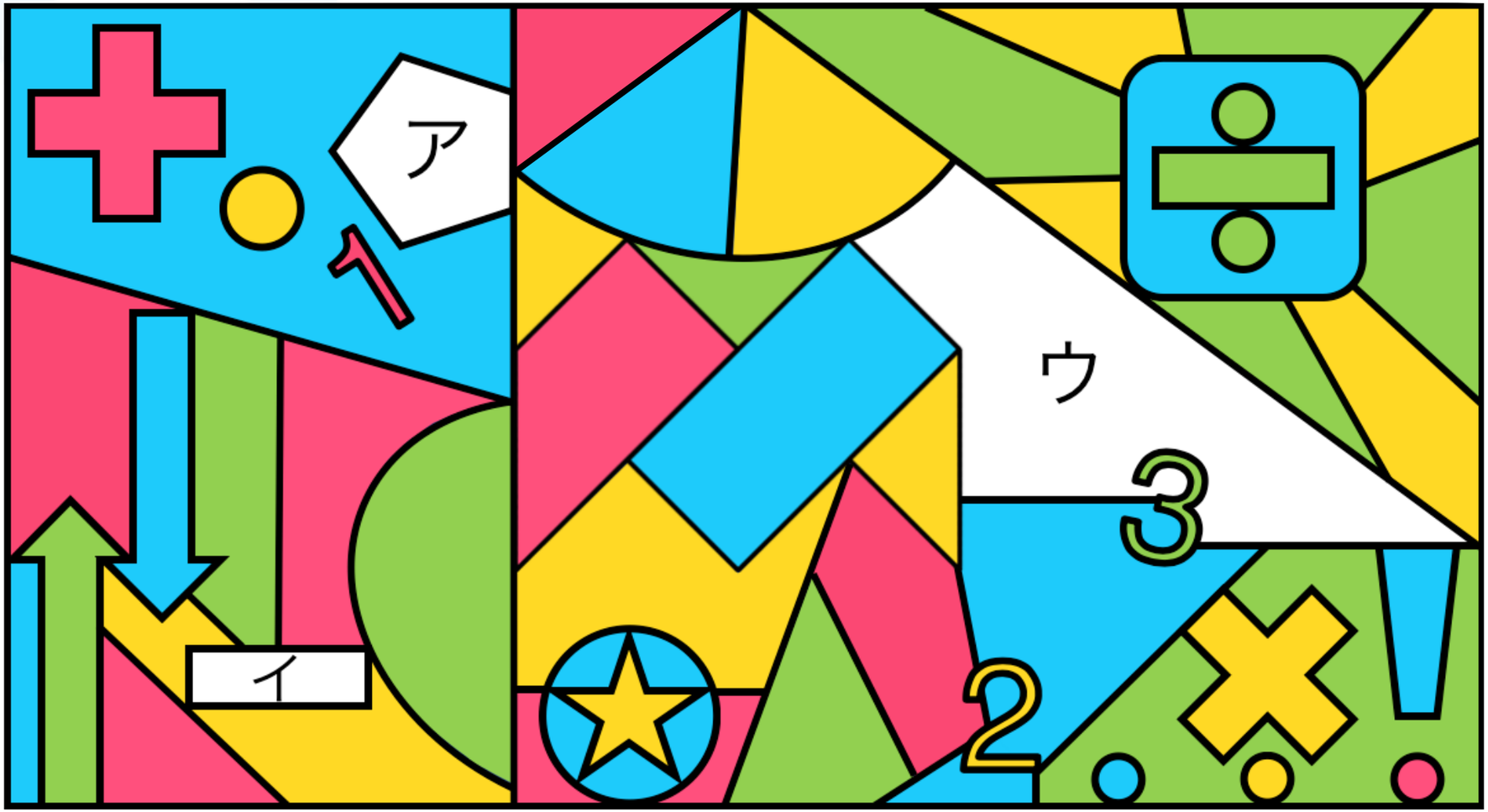

色問題に挑戦！③

線で囲まれた場所を赤、青、黄、緑の四色で塗ります。同じ色が隣合わないように塗るには、「ア、イ、ウ」に何色を塗ればいいでしょうか？

答え

四色問題に挑戦！①

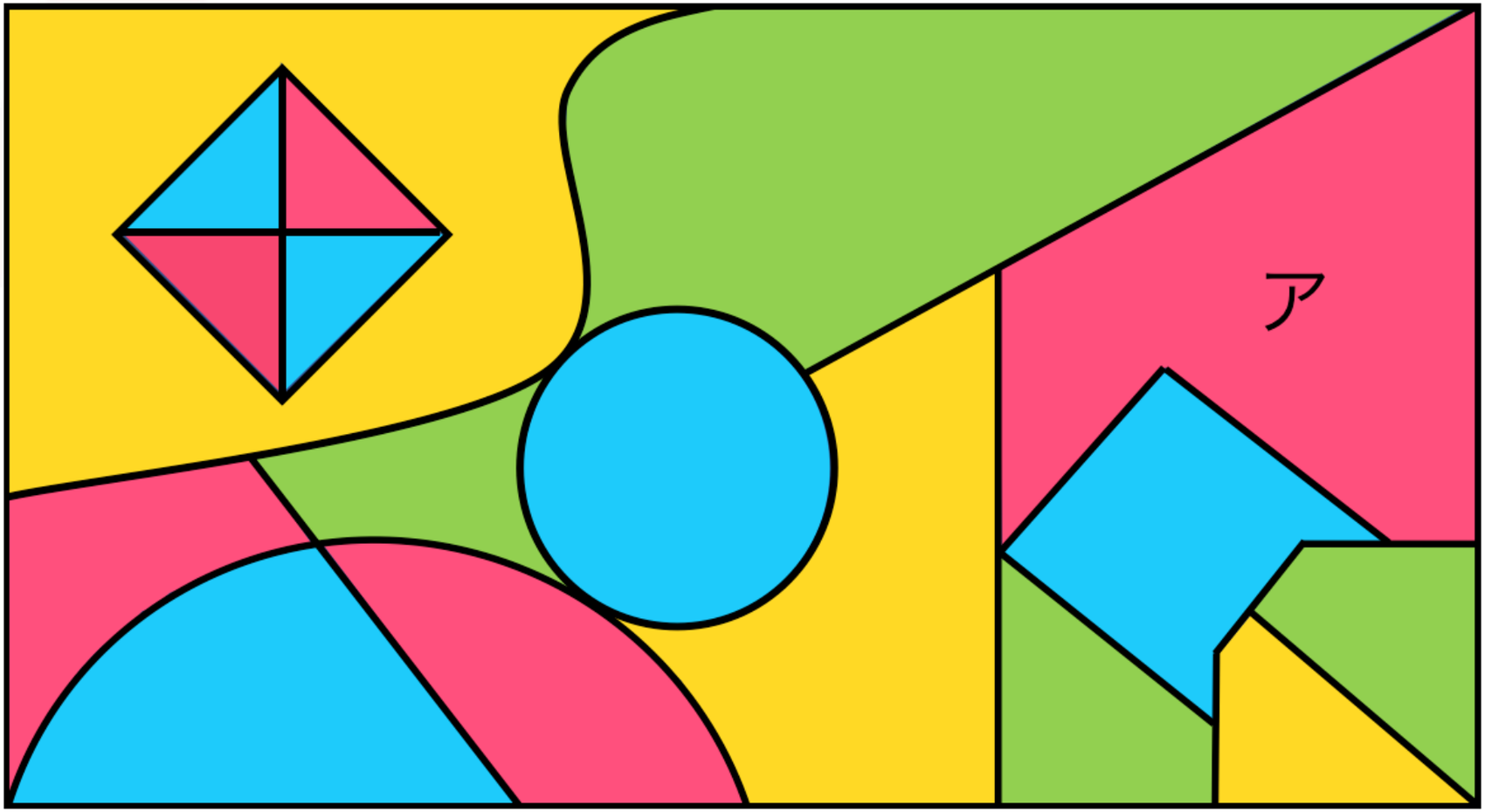

答え

四色問題に挑戦！②

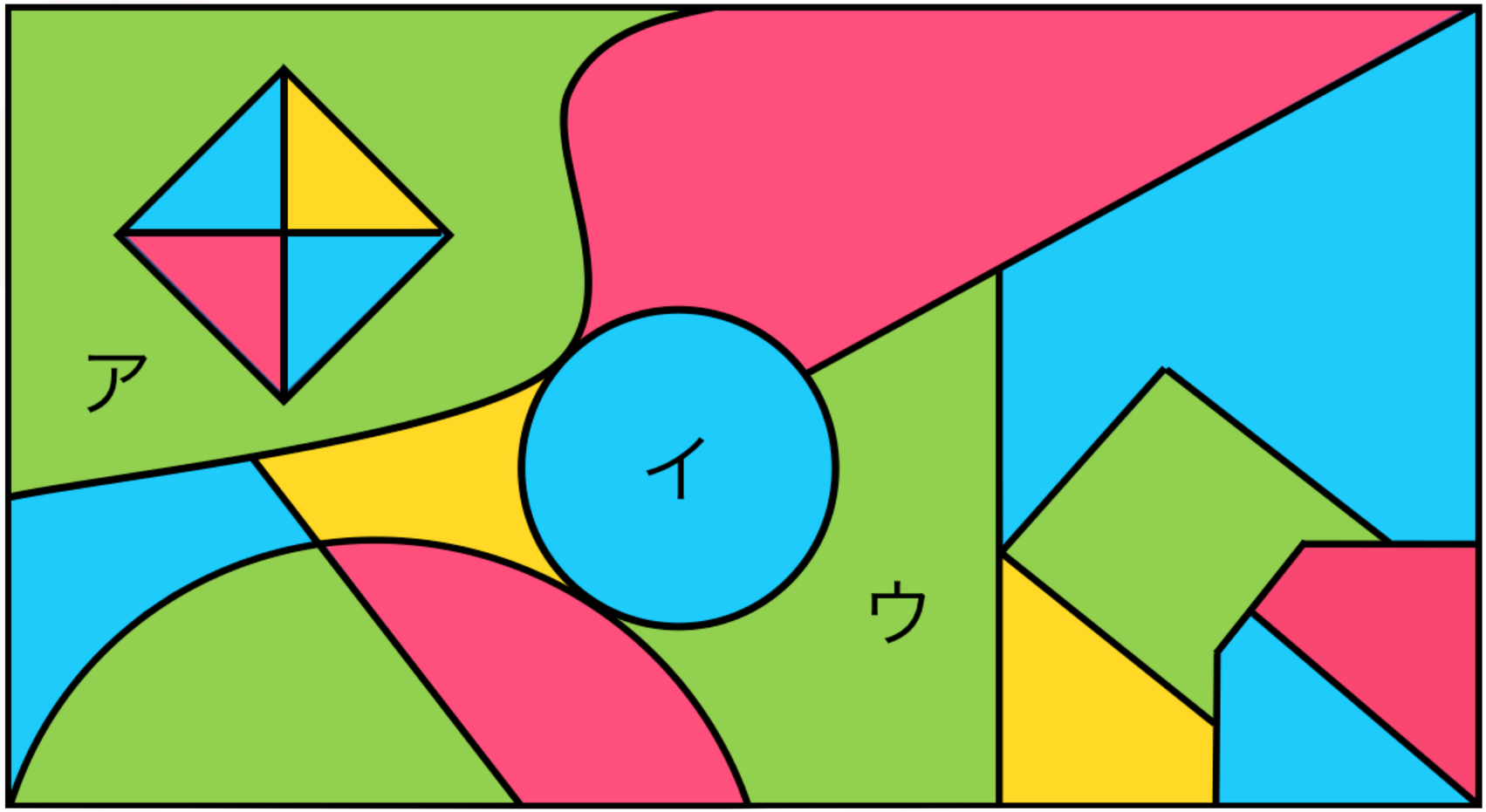

答え

四色問題に挑戦！③

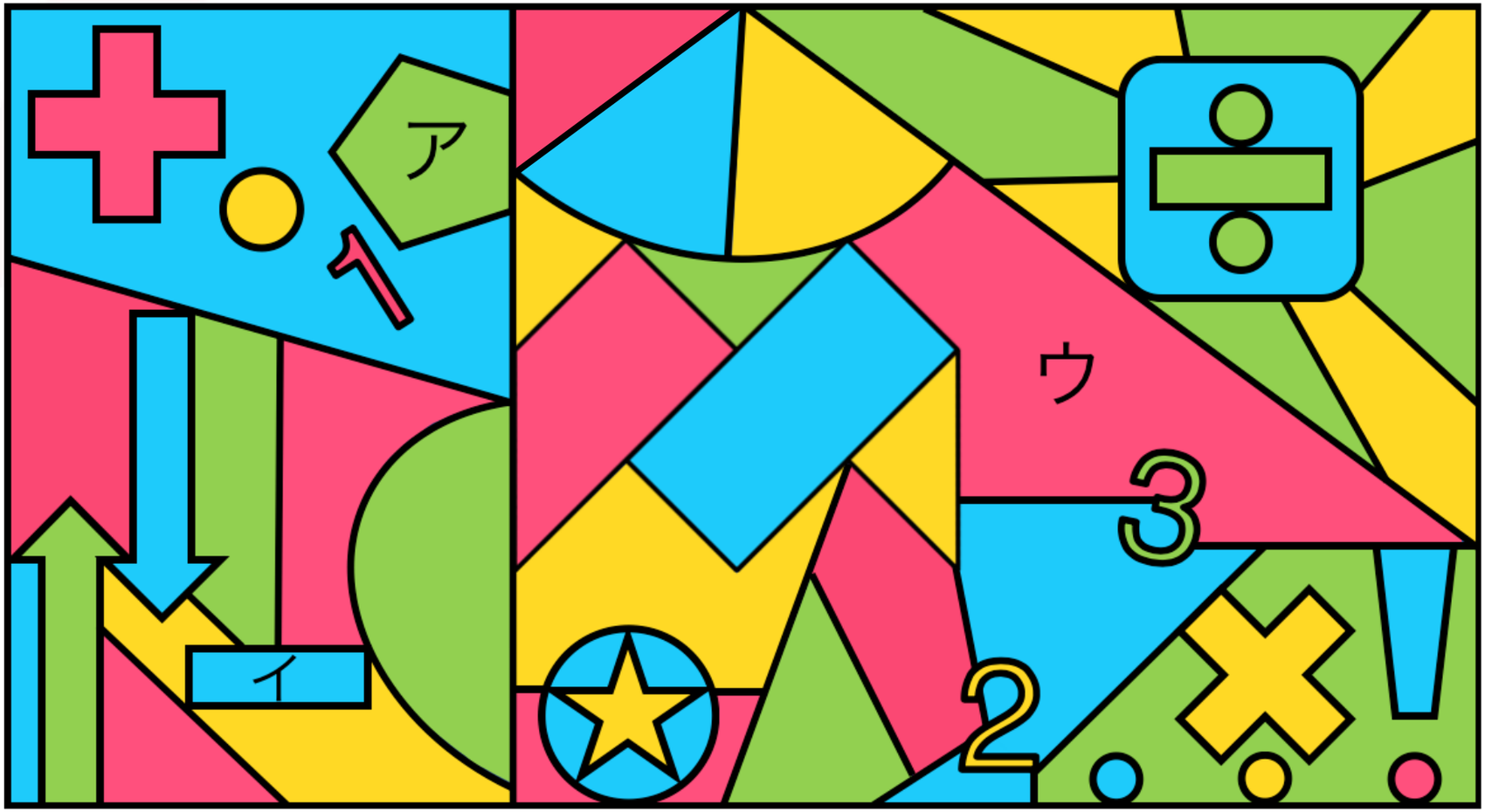

どこかにmath channelのマークがかくれているよ。

みつけられたかな？