おかしな向きの時計　LEVEL 1

時計が鏡に映ったように描かれています。何時でしょう？

①

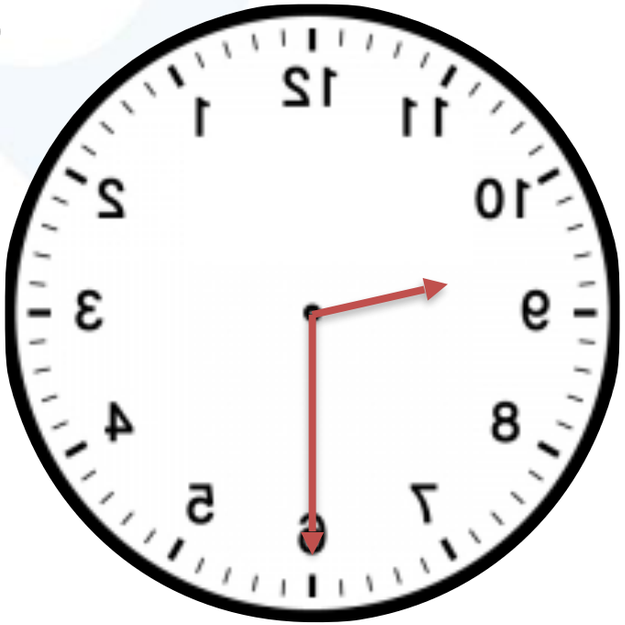

②

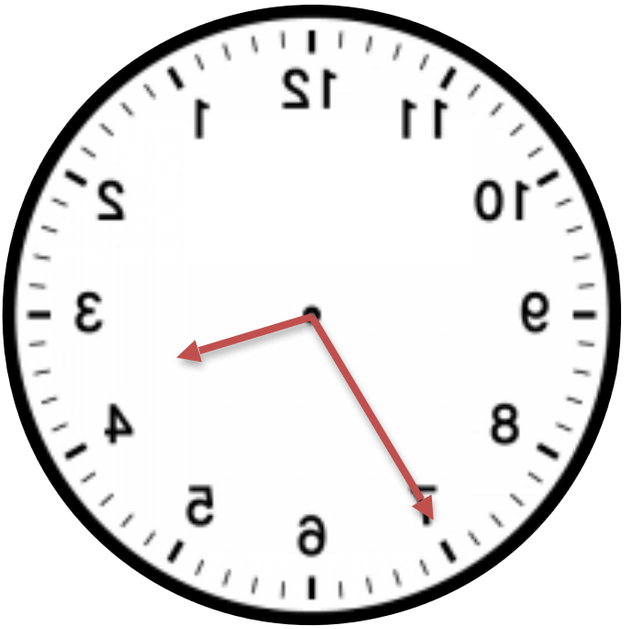

おかしな向きの時計　LEVEL 2

時計が鏡に映ったように描かれています。何時でしょう？

①

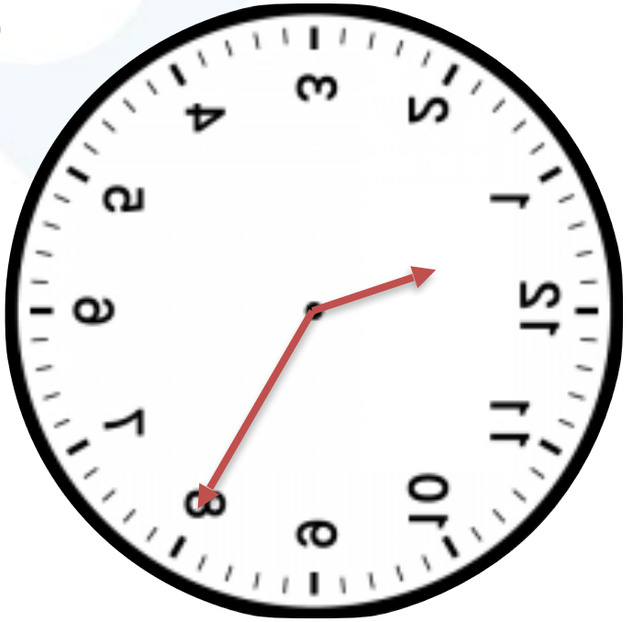

②

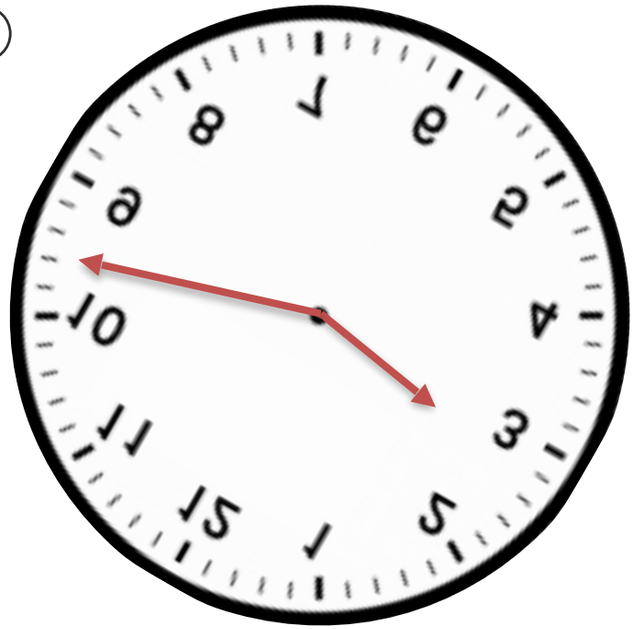

おかしな向きの時計　LEVEL 3

時計が鏡に映ったように描かれています。何時でしょう？

①

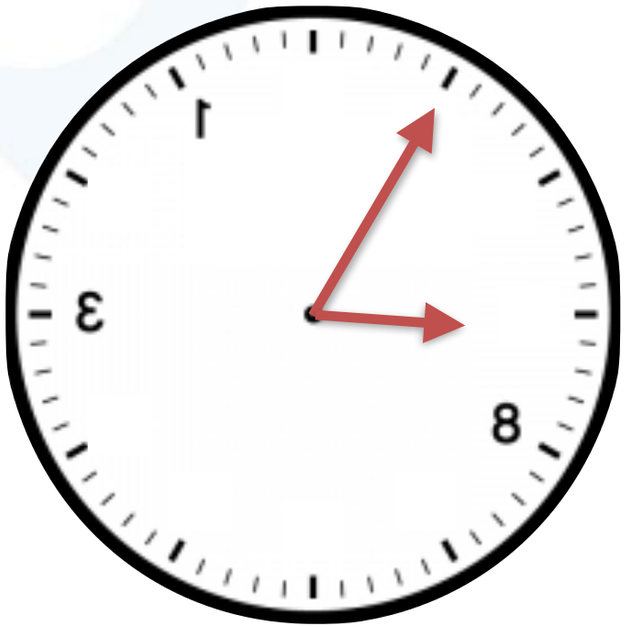

②

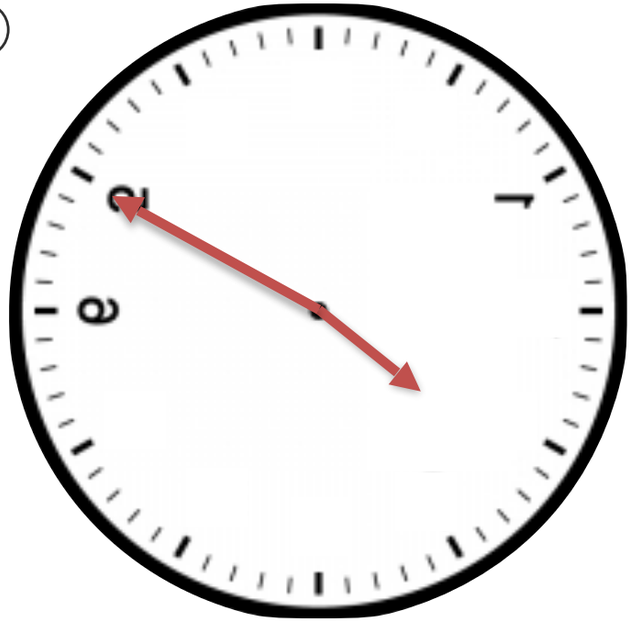

反転(はんてん)すると…

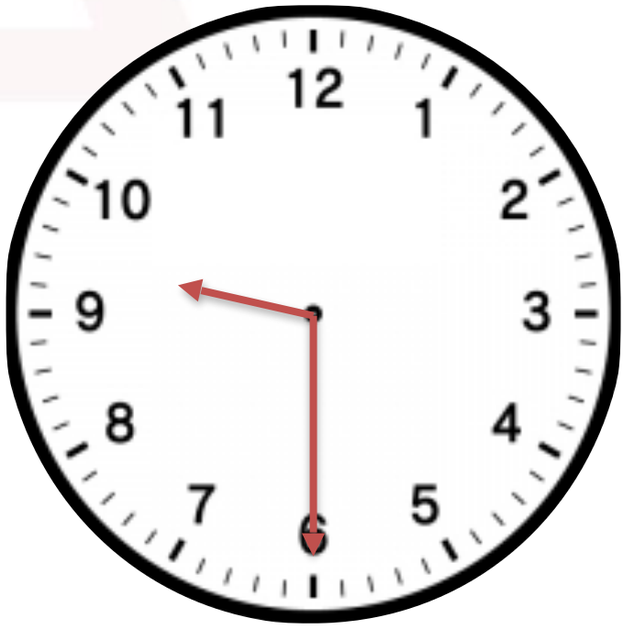

9時30分

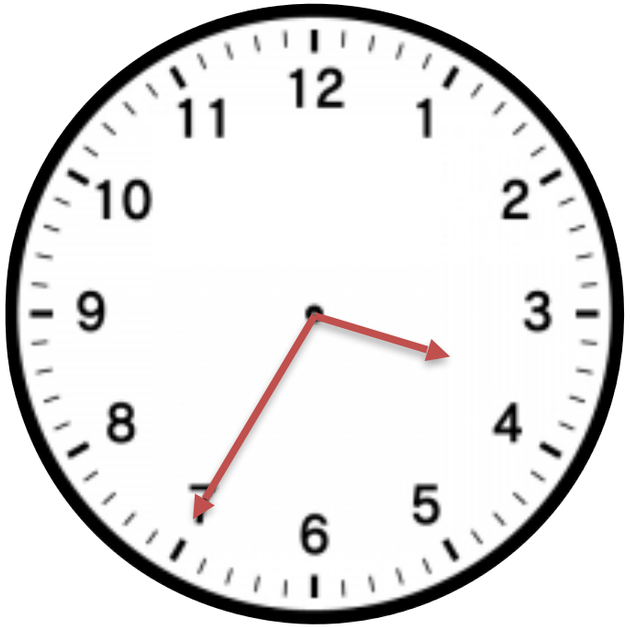

3時35分

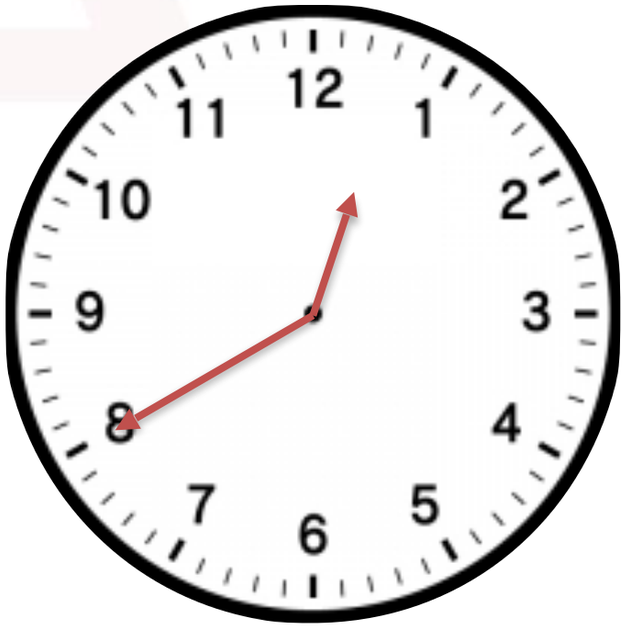

回転(かいてん)して、反転(はんてん)すると…

12時40分

（0時40分）

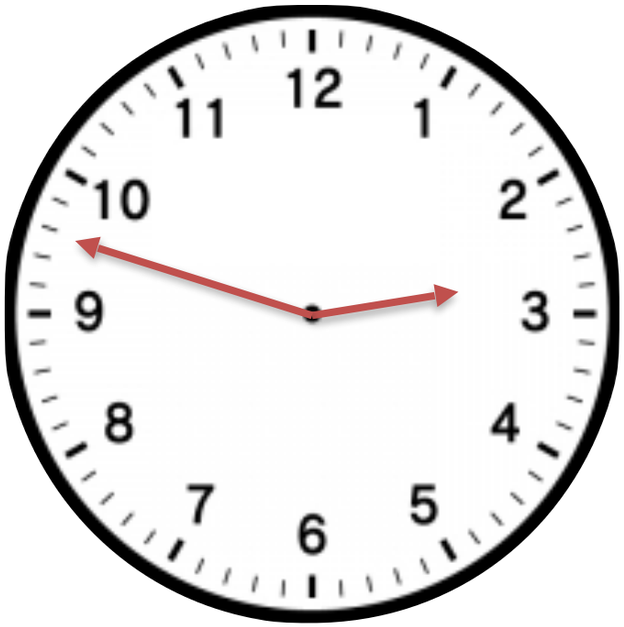

2時48分

回転(かいてん)して、反転(はんてん)すると…

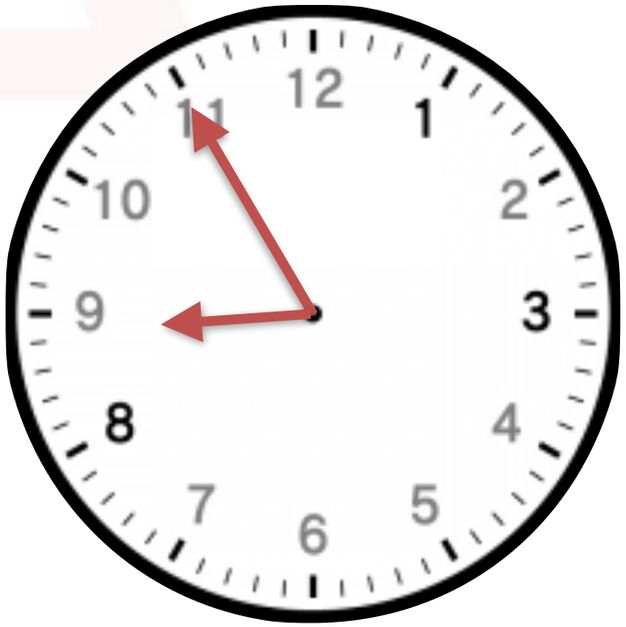

8時55分

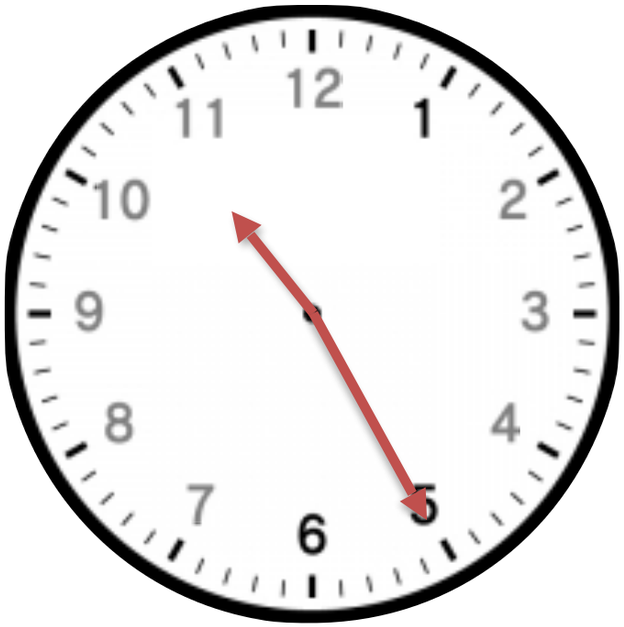

10時25分