問題　マス目で計算！？

あるルールでマス目の組み合わせを数字に変えています。
「？」の数字を答えてください。

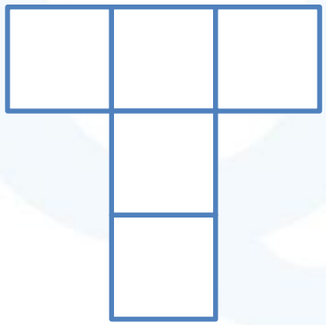

＝ 31

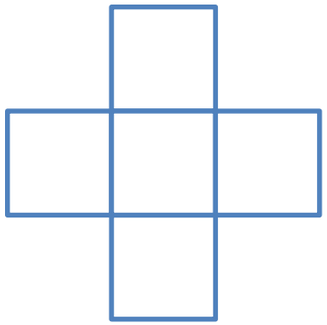

＝ 25

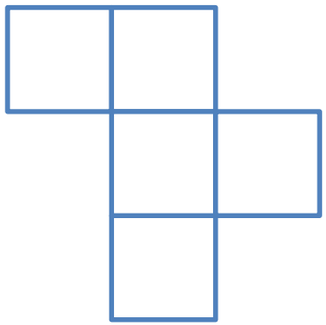

＝ 28

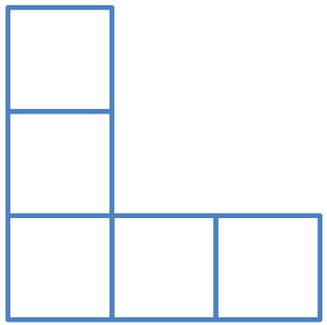

＝ 17

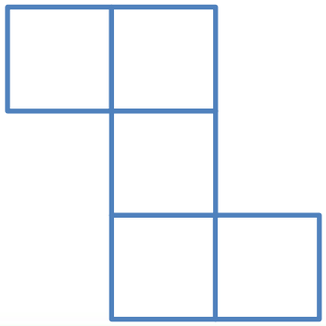

＝ 25

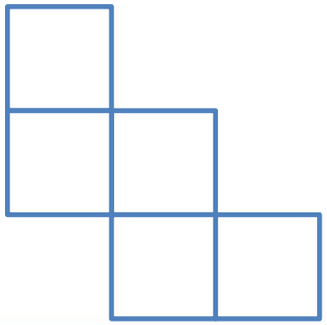

＝ ？

A. 21

マス目の配置によって数字が変わっていることから、それぞれのマスに数字が割り当てられているとわかります。数字は1～9が電卓のように決められていて、対応するマスの合計が答えになります。

7	8	9
4	5	6
1	2	3

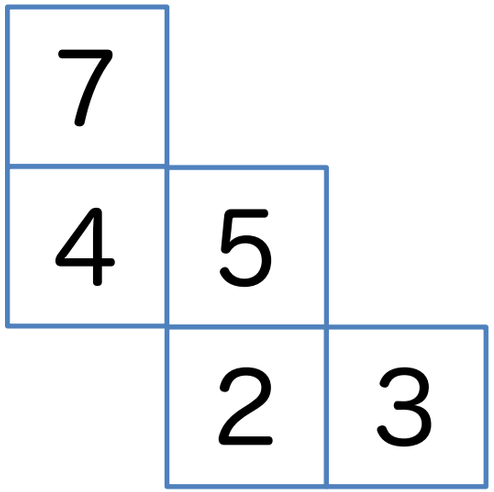

＝ 21